VENDREDI 5 MAI

Date :

Prénom :

Les nombres de 80 à 99

❶ **Ecris** les nombres manquants sur la file numérique.

	80	81		83	84		86			89		91		93	94			97		99	

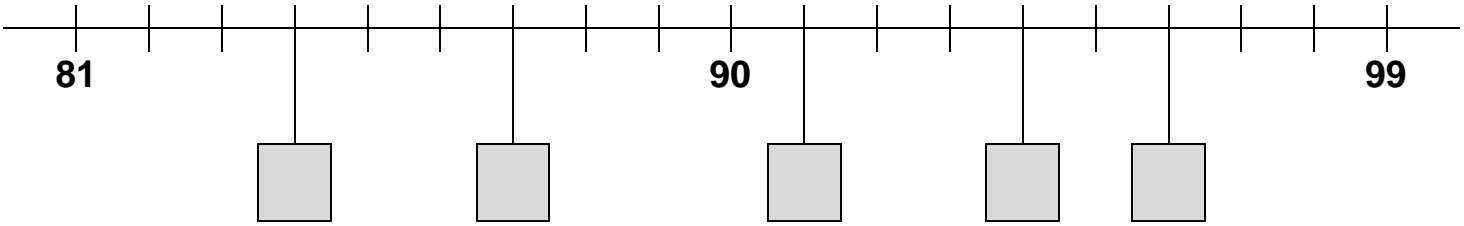

❷ **Ecris** les nombres manquants sur l'axe des nombres.

❸ **Ecris** le nombre précédent et le nombre suivant.

	80			97			84	
	98			81			90	

❹ **Complète** avec <,>,=.

88		80	81		87	94		92
83		99	90		80	85		85
90		91	94		84	82		95

❺ **Ordonne** les nombres suivants du plus petit au plus grand.

82 90 89 93

_____ < _____ < _____ < _____

85 91 88 96

_____ < _____ < _____ < _____

VENDREDI 5 MAI

Date :

Prénom :

Les nombres de 60 à 79

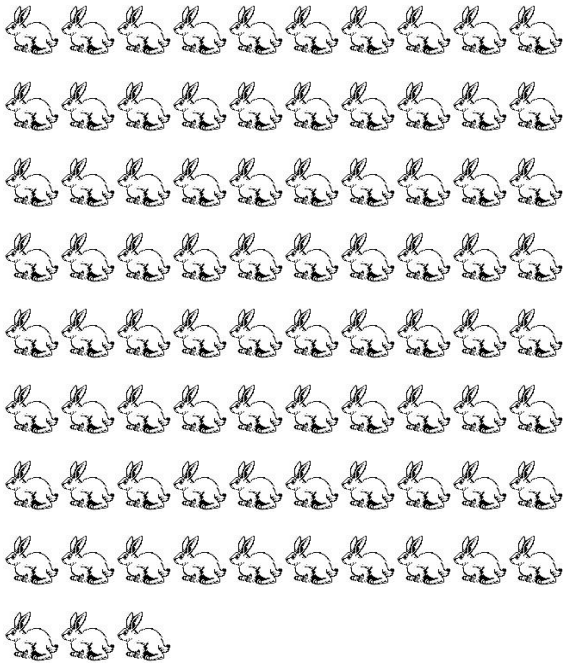

Ecris le nombre de lapins.

dizaine	unité
.	.

Il y a . . lapins.

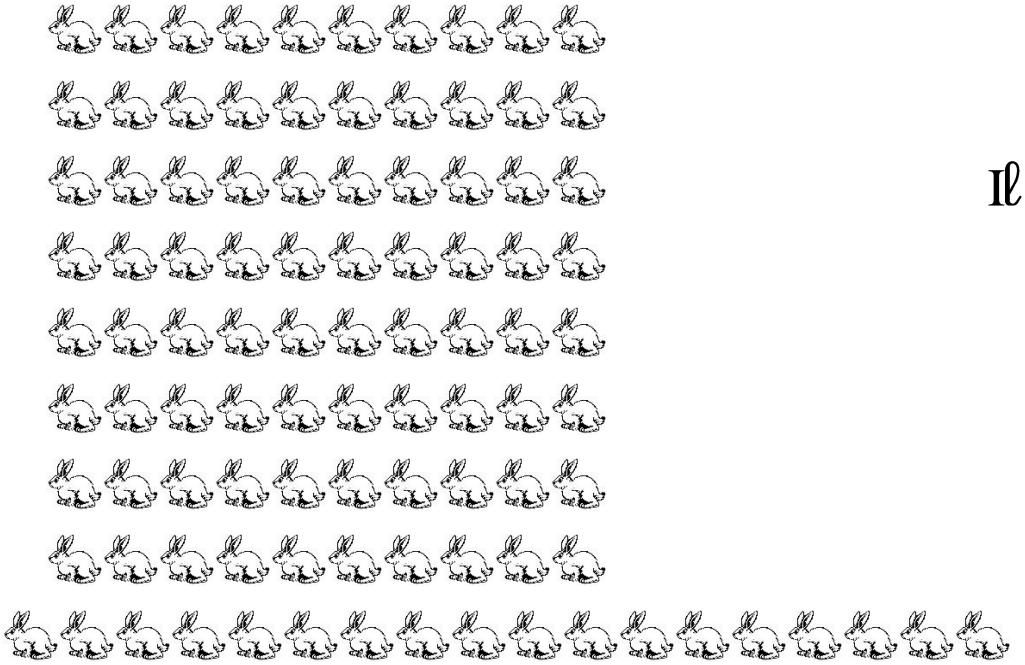

Il y a . . lapins.