Calcul réfléchi
L'addition des décimaux

Date : 19/05/2026

1

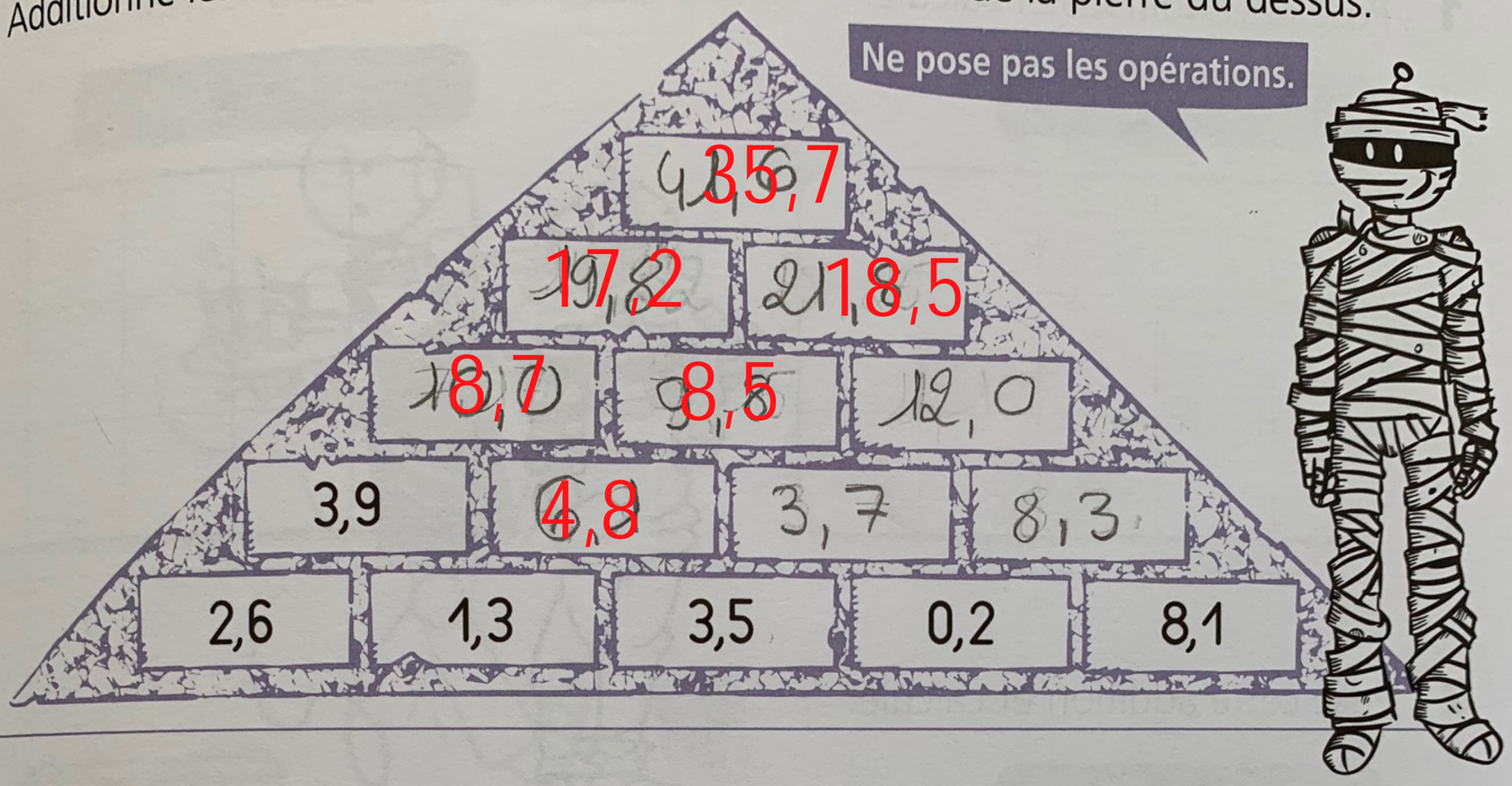

Additionne les nombres entre eux et trouve la valeur de la pierre du dessus.

Ne pose pas les opérations.

2

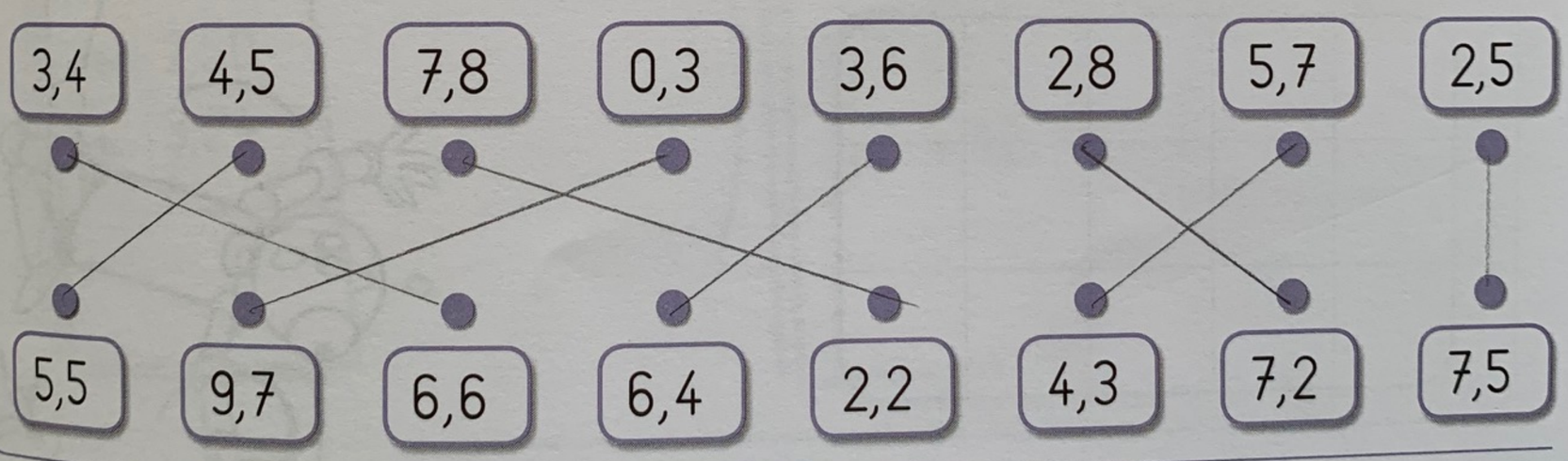

Relie les nombres dont la somme vaut 10. TB

3

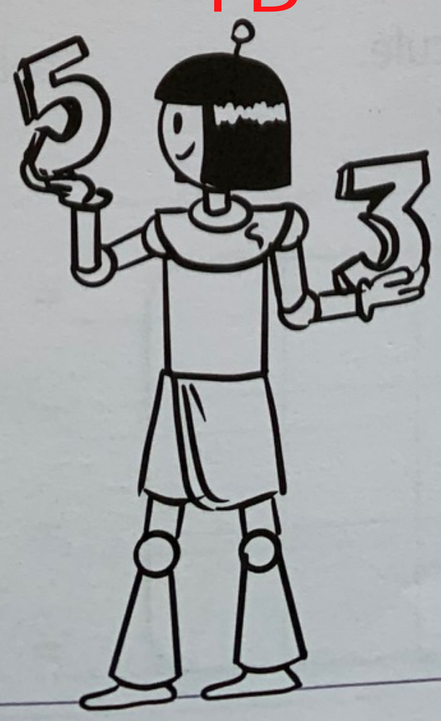

Calcule. TB

1,5 + 1,5 = 3,0 ok

0,3 + 0,3 = 0,6 ok

2,5 + 2,5 = 5,0 ok

3,5 + 3,5 = 7,0 ok

2,7 + 2,7 = 5,4 ok

6,1 + 1,7 = 6,8 ~~x~~ 7,8

2,5 + 1,8 = 4,3 ok

3,4 + 2,6 = 6,0 ok

1,9 + 0,8 = 2,7 ok

4,4 + 2,9 = 7,3 ok